3.

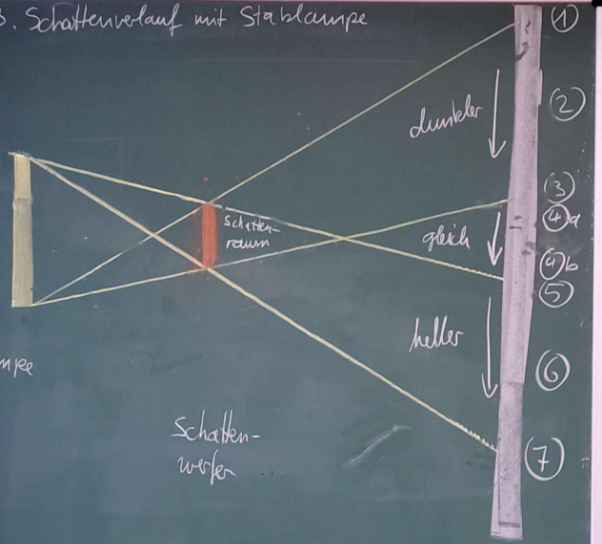

Schattenverlauf mit Stablampe

Was bedeuten die gelben Linien?
Warum sind sie mit dem Lineal gezeichnet?

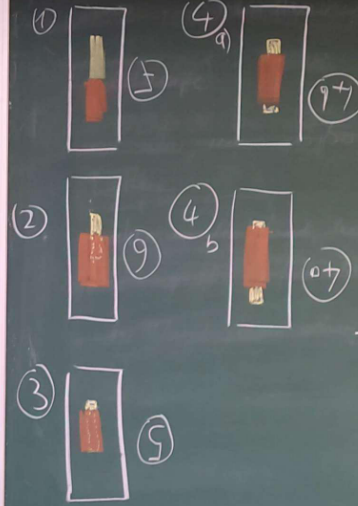

- von 3 bis 5 innerhalb von 4 taucht unten soviel von der Lampe auf, wie oben verschwindet.
- geschener Flächeninhalt der Lampe bleibt konstant.
- gleiche Helligkeit bei 4

Der helle Schatten

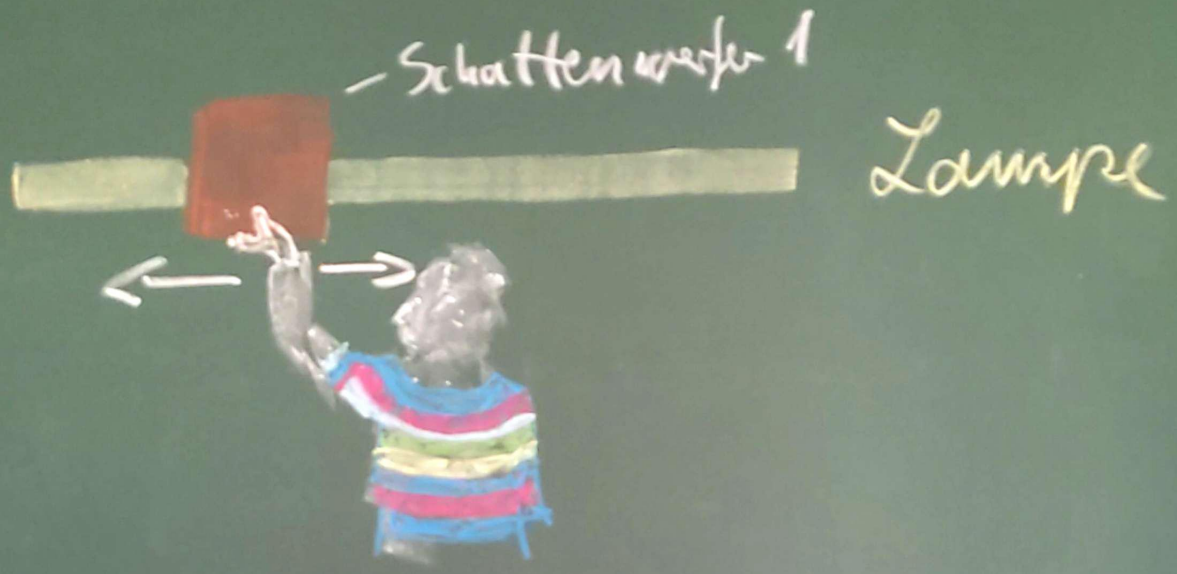

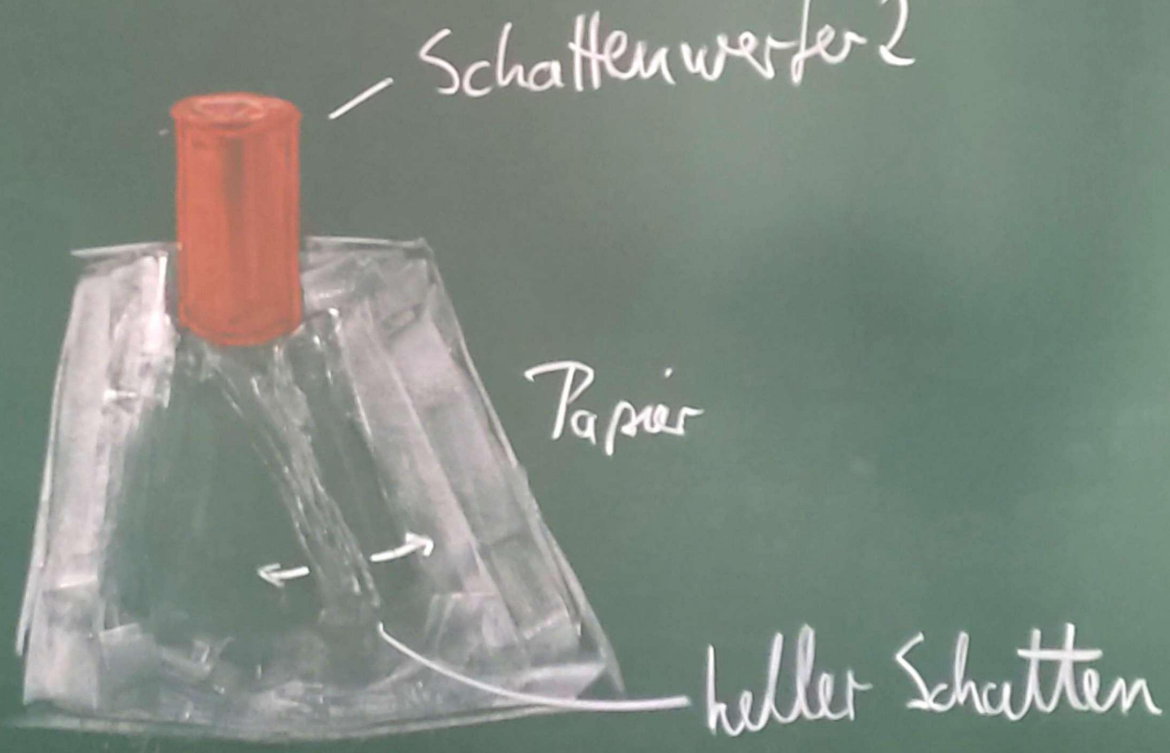

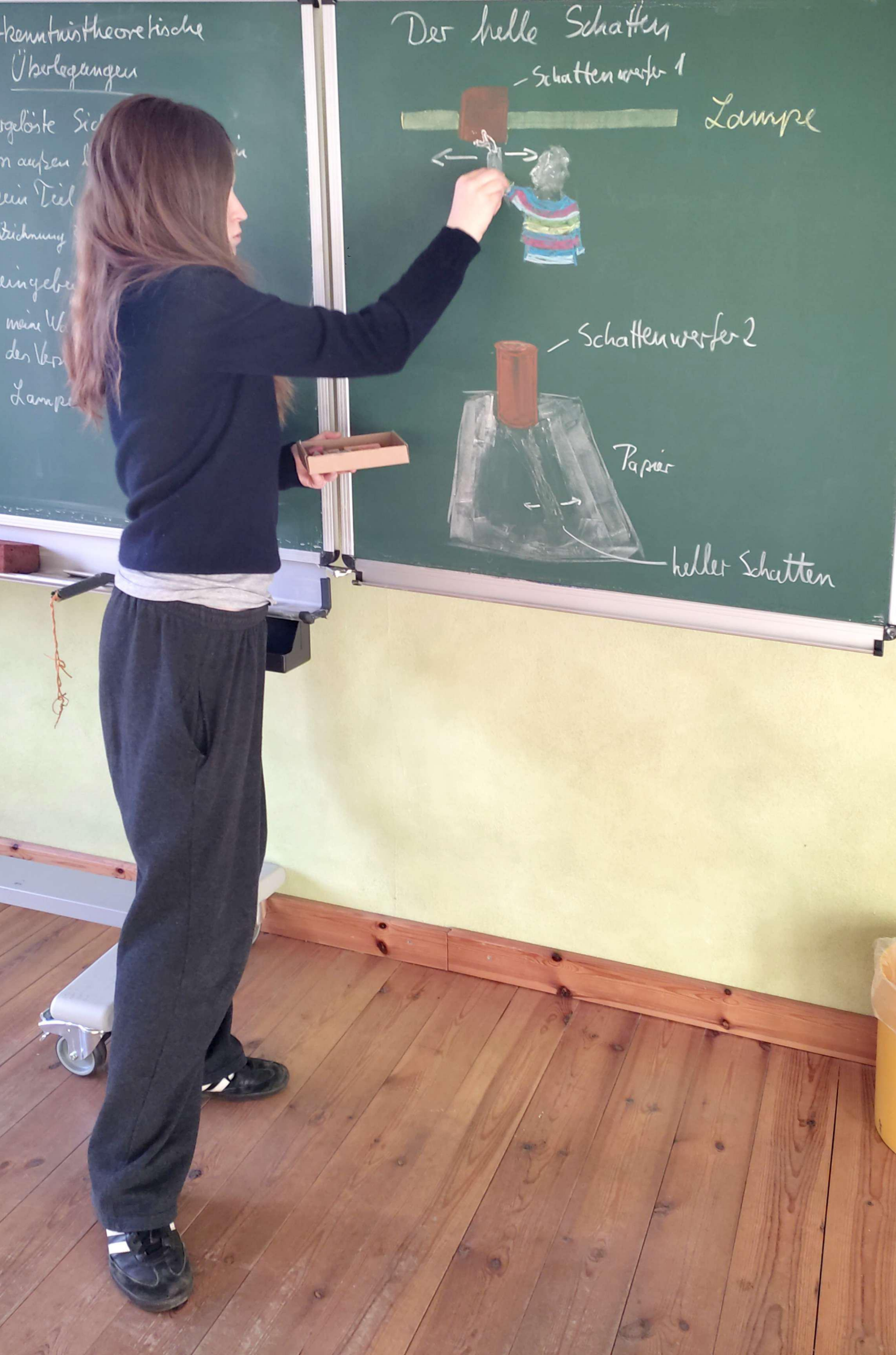
Überlegungen
Der helle Schatten
Schattenwerfer 1
Lampe
Schattenwerfer 2
Papier
heller Schatten

Der helle Schatten

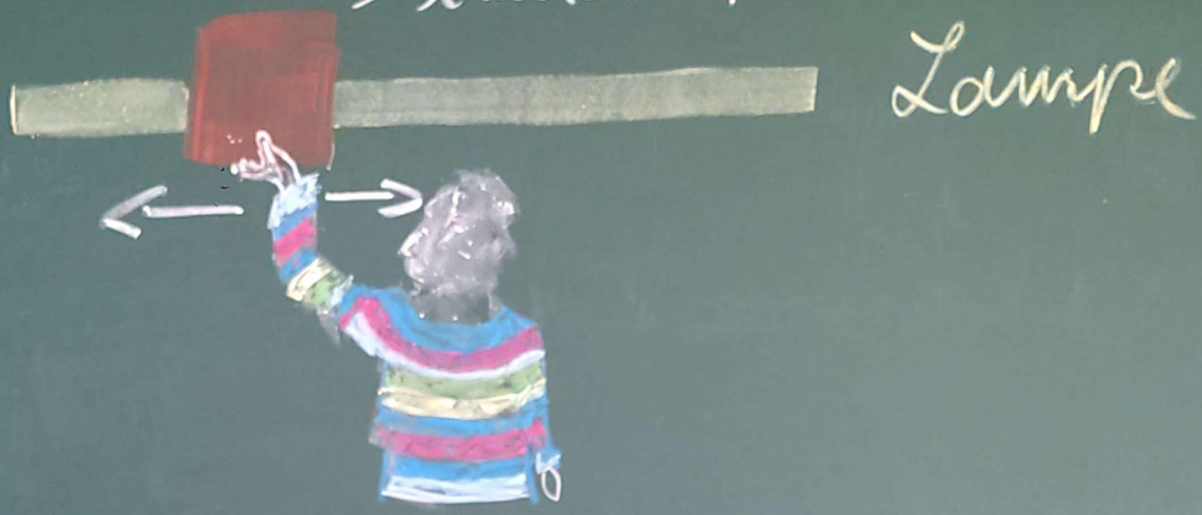

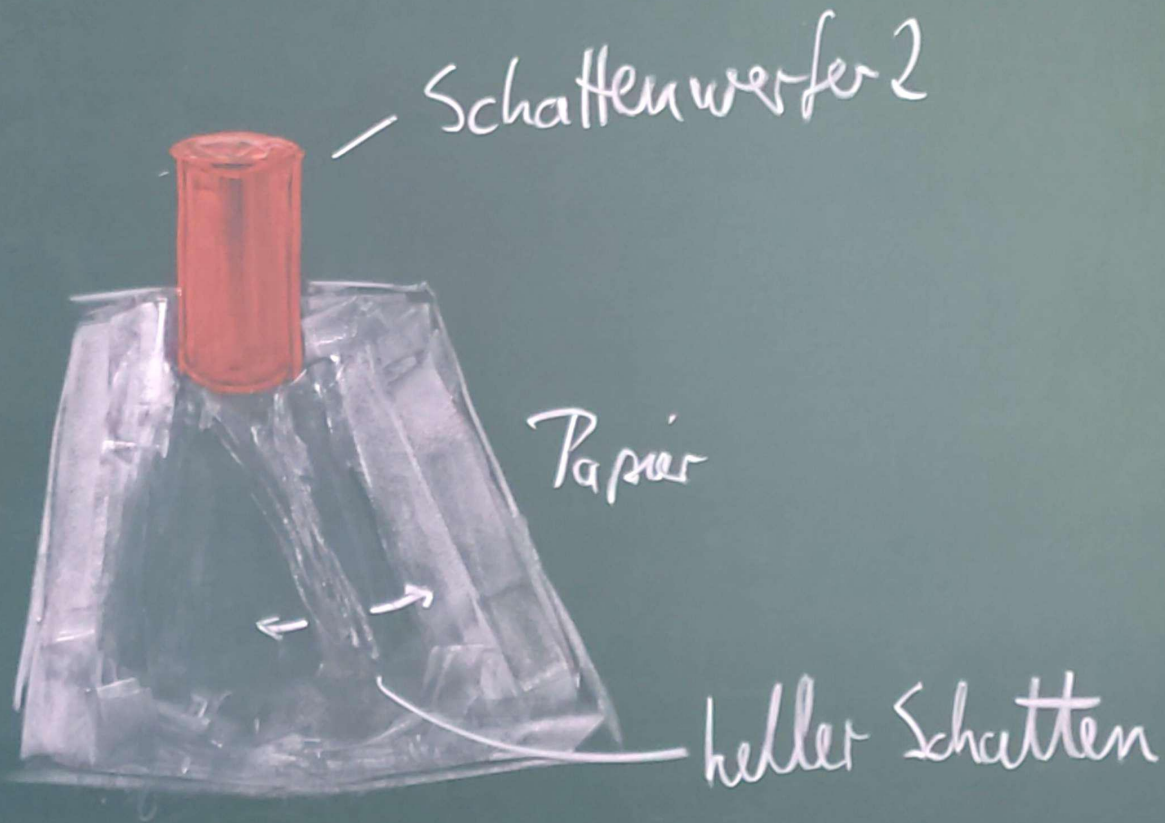